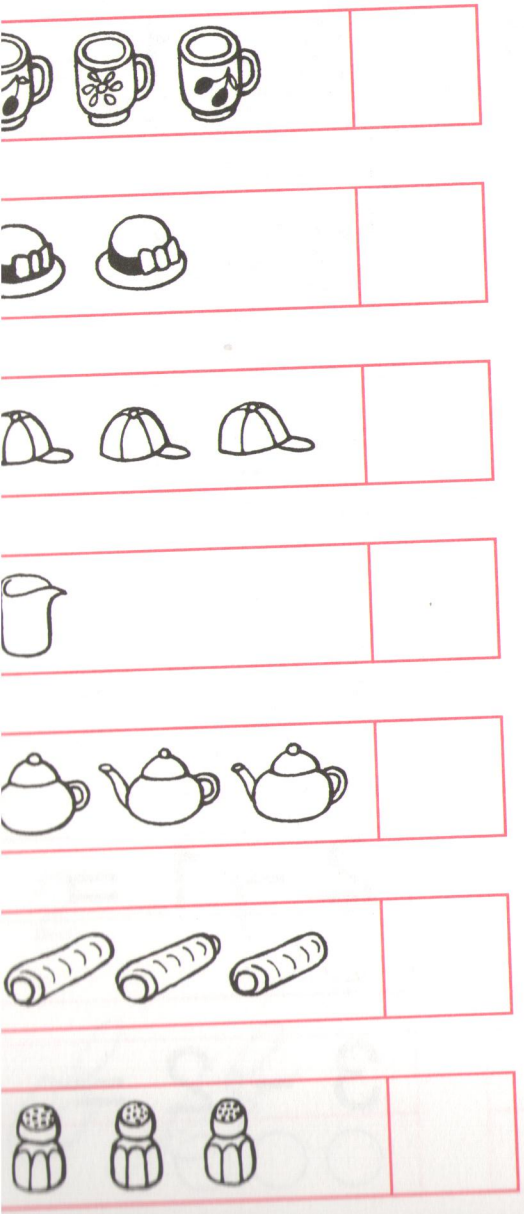

piš správnou číslici.

2. Přečti příklad a vypočítej.

3 – 1 =

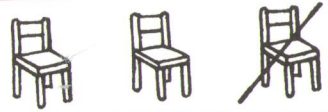

2 – 1 =

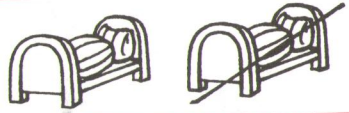

3 – 2 =

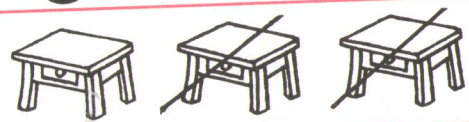

3 – 2 =

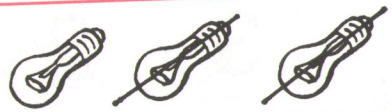

2 – 1 =

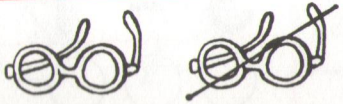

3. Nakresli kolečka, škrtni a vypočítej.

3 – 2 = 1

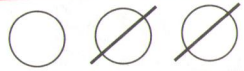

3 – 1 =

3 – 2 =

2 – 1 =

3 – 1 =

3 – 2 =